Hallar sumas positivas y negativas en una recta numérica Nombre:

Determina qué letra de la recta numérica representa mejor la respuesta a cada problema.

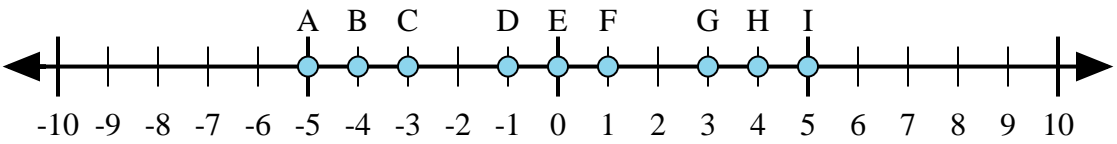

1) 4 + (-1) =

2) 4 + 1 =

3) 1 + (-4) =

4) (-4) + (-1) =

5) (-4) + 1 =

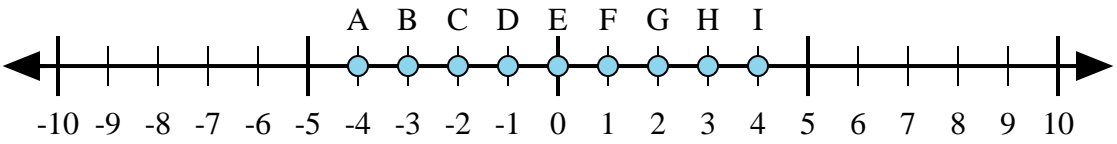

6) (-3) + (-1) =

7) (-3) + 1 =

8) 3 + 1 =

9) 1 + (-3) =

10) (-1) + 3 =

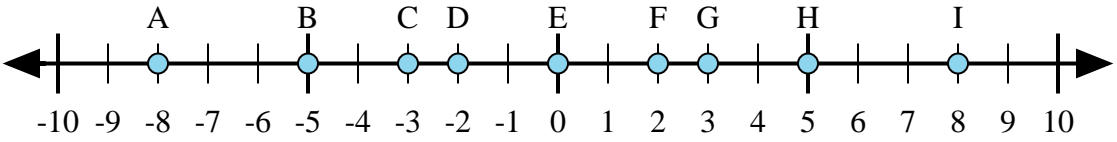

11) 3 + (-5) =

12) (-5) + 3 =

13) 5 + 3 =

14) (-3) + 5 =

15) (-5) + (-3) =

Respuestas

1. _____
2. _____
3. _____
4. _____
5. _____
6. _____
7. _____
8. _____
9. _____
10. _____
11. _____
12. _____
13. _____
14. _____
15. _____

1-10	93	87	80	73	67	60	53	47	40	33
11-15	27	20	13	7	0					

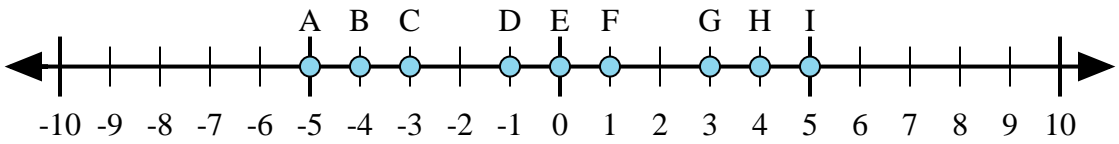

Determina qué letra de la recta numérica representa mejor la respuesta a cada problema.

1) 4 + (-1) =

2) 4 + 1 =

3) 1 + (-4) =

4) (-4) + (-1) =

5) (-4) + 1 =

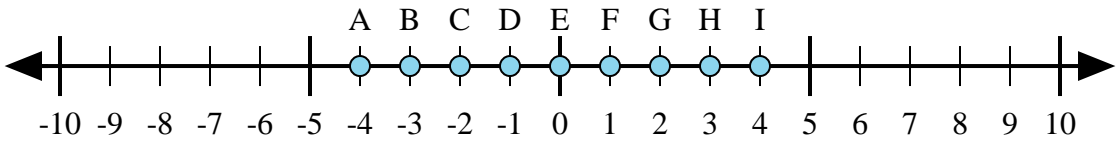

6) (-3) + (-1) =

7) (-3) + 1 =

8) 3 + 1 =

9) 1 + (-3) =

10) (-1) + 3 =

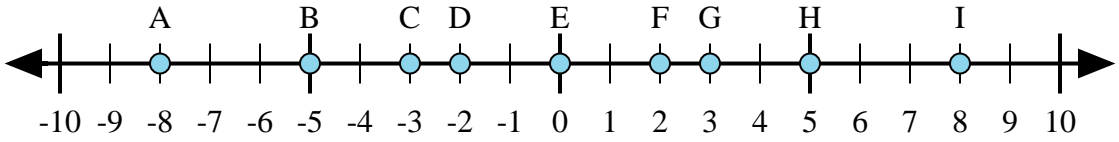

11) 3 + (-5) =

12) (-5) + 3 =

13) 5 + 3 =

14) (-3) + 5 =

15) (-5) + (-3) =

Respuestas

1. G
2. I
3. C
4. A
5. C
6. A
7. C
8. I
9. C
10. G
11. D
12. D
13. I
14. F
15. A

1-10	93	87	80	73	67	60	53	47	40	33
11-15	27	20	13	7	0					